






Pažiūrėk, kaip sudaromas skaičius du.



Kurių figūrų paveikslėlyje yra po vieną, o kurių po dvi?



Pasakyk, kaip sudaromas skaičius šeši.



Įrašyk tinkamus skaitmenis.

