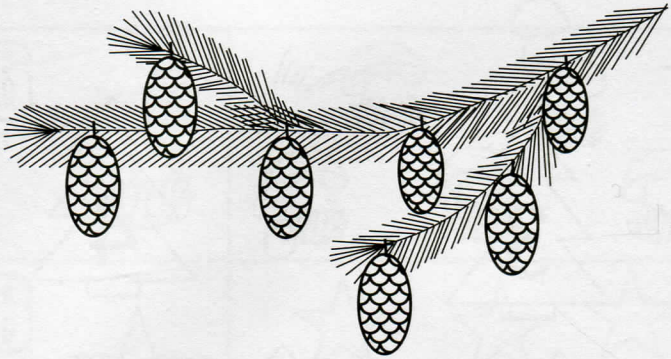

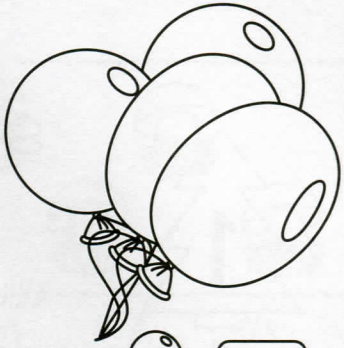

Kiek figūrų yra kiekvienoje grupėje? Įrašyk skaitmenis į langelius.

Kiek ?

Kiek ?

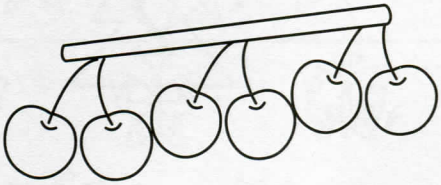

Kiek ?

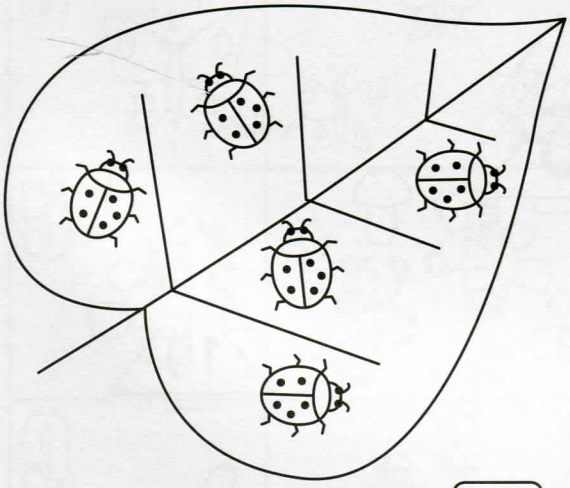

Kiek ?

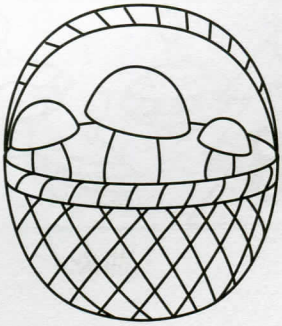

Kiek ?

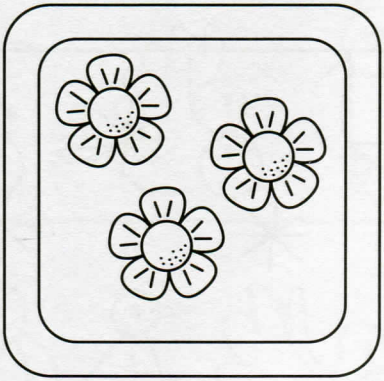

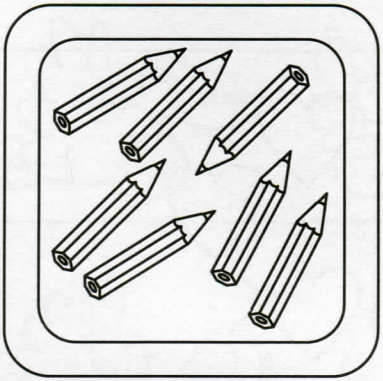

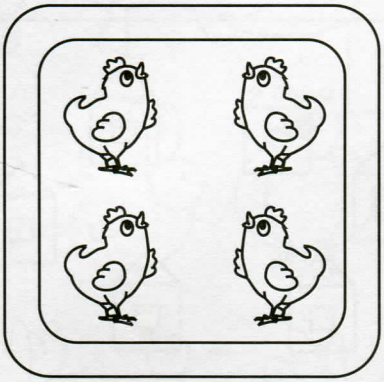

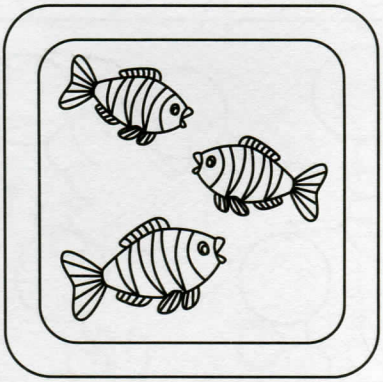

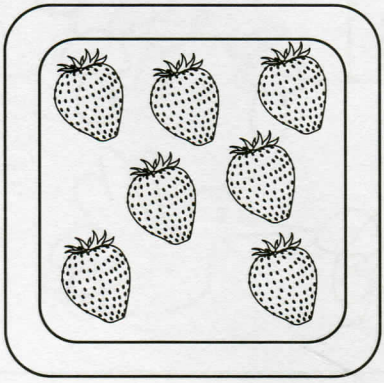

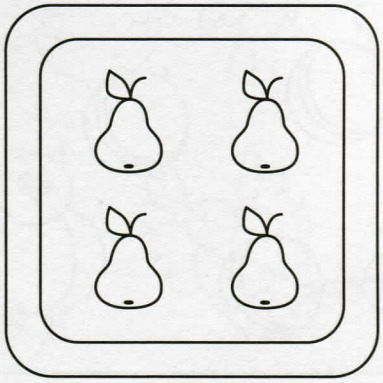

Ta pačia spalva nuspalvink rėmelius, kuriuose nupiešta tiek pat figūrų.